
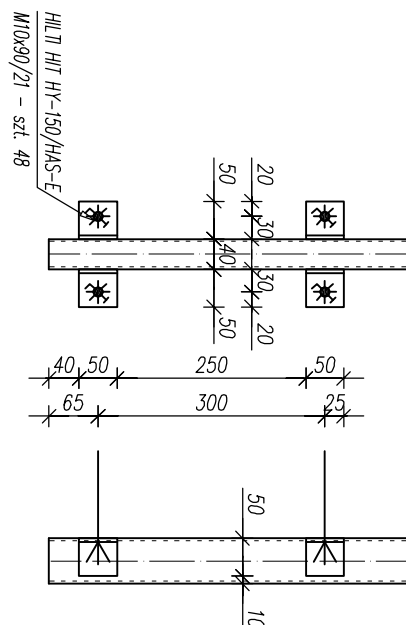
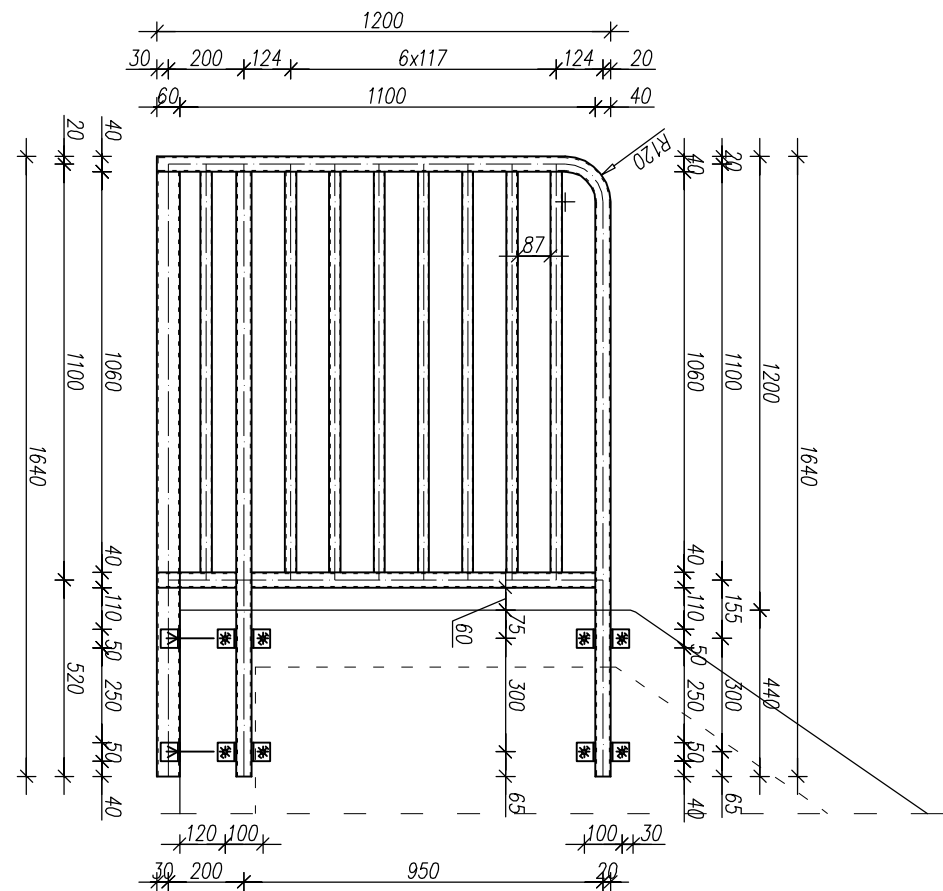
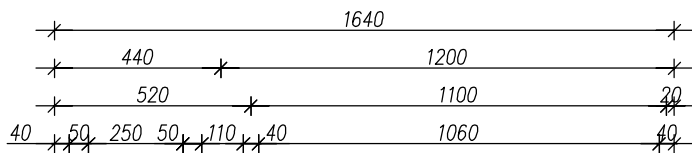


WYKAZ STALI PROFILOWEJ

[illegible]

MATERIAŁ:	
BETON	C25/30 (B30), W8, F150
STAL	AIII - B500SP
	S235JR
ELEKTRODY	EA 146 zastępczo ER 346 lub ER 546

1. Identyfikuj wzrostek elementów słownikowych powołując się na przykład na ich kształt i kolor.
2. Wskazując słowniki, zidentyfikuj antonimy i synonimy. Wskazując grubość linii, opisz różnice w wielkości i kształcie.
3. Identyfikuj kształt słowników, zidentyfikuj kształt i kolor linii. Wskazując grubość linii, opisz różnice w wielkości i kształcie.
4. Wskazując kształt słowników, zidentyfikuj kształt i kolor linii. Wskazując grubość linii, opisz różnice w wielkości i kształcie.